DENBORA-PASAK

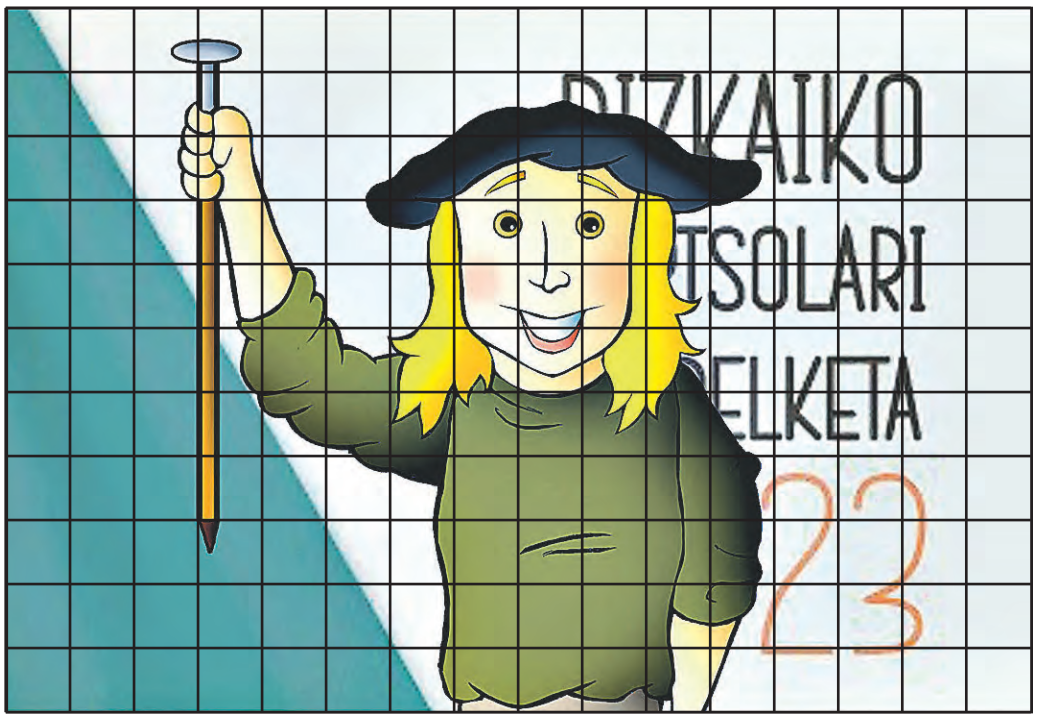

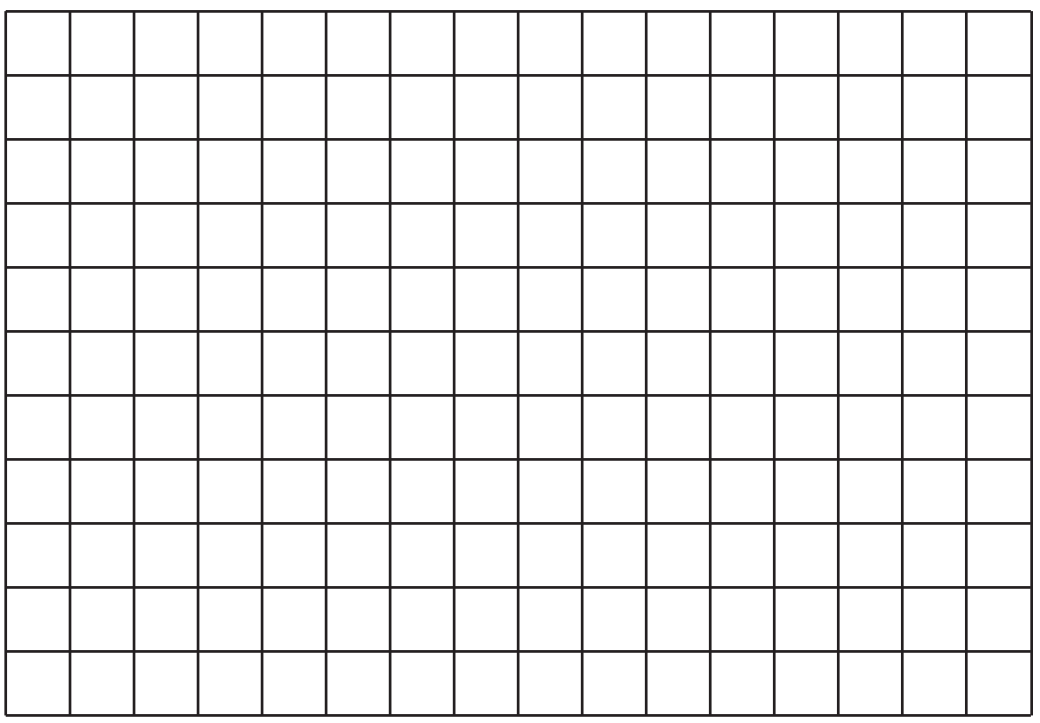

1.

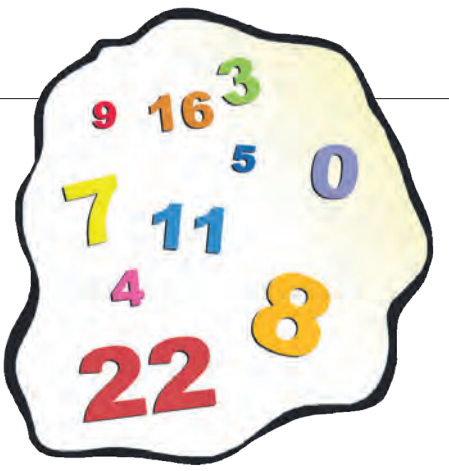

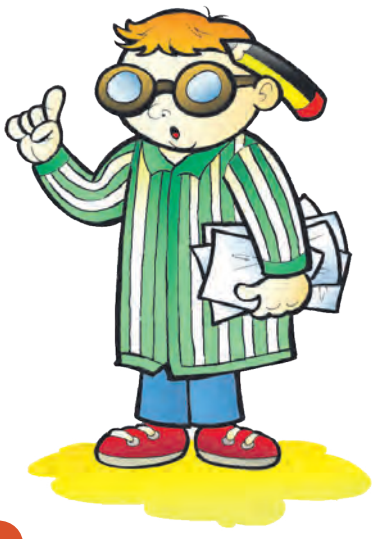

Kopiatu laukiz lauki. Nerea Ibarzabalen marrazkia prestatzen ari da Bittor. Irudia eredutzat hartu, eta **marraztu eta margotu hutsik dagoen laukian.**

2.

Matematikak. Asier eta Jone matematikako ariketak egiten ari dira. **Jarri dagokion eragiketa ikurra hutsune bakoitzean.**

7 ◯ 9 ◯ 2 = 8

13 ◯ 2 ◯ 3 = 45

9 ◯ 1 ◯ 2 = 29