DENBORA-PASAK

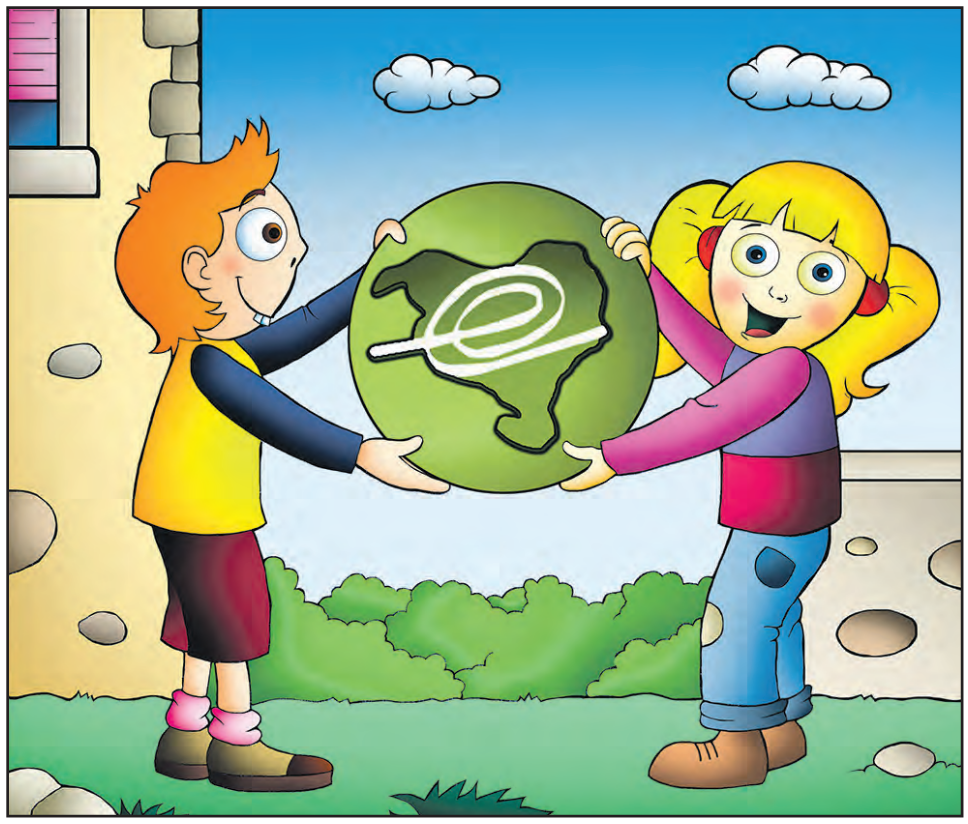

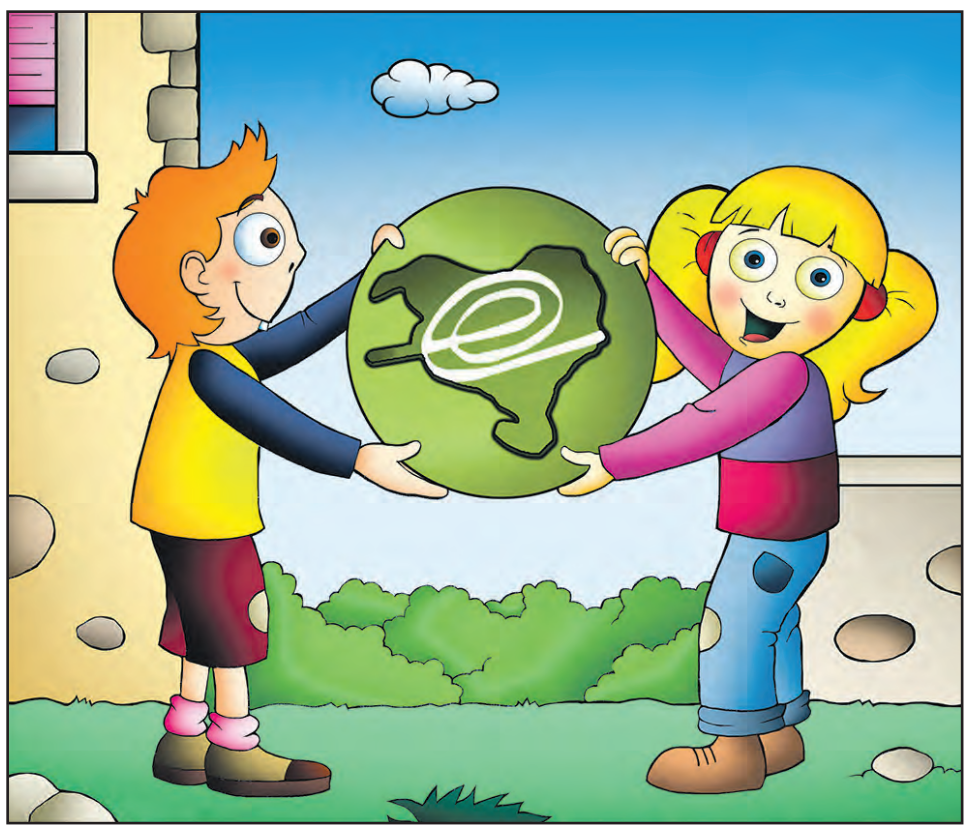

1.

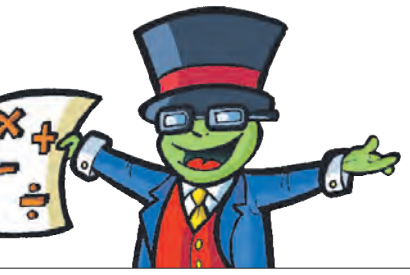

Zazpi ezberdintasunak. EHEko logoa hartu dute Intzak eta Gorkak, Baionara eramateko. Argazkiak atera dizkiete. **Bien artean zazpi ezberdintasun daude. Bilatu!**

2.

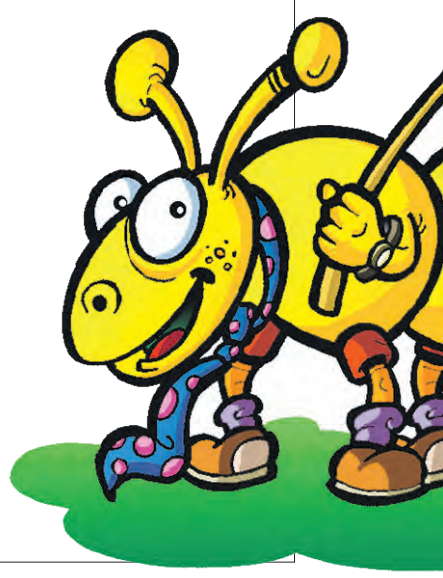

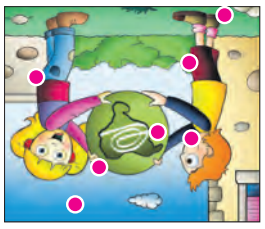

Zenbakien segida. Zenbaki hauen artean lotura bat dago. Zer eragiketa egiten dira? **Horren arabera, zer zenbaki dator gero?**

.....

Erantzunak:
2.- 15. **3.-**D-E.